Name: _____

Count the fingers, write in the box and complete the addition .

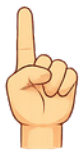
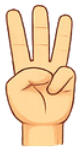

☐ + ☐ = ☐

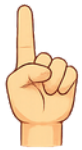
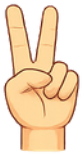

☐ + ☐ = ☐

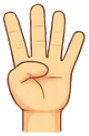
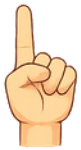

☐ + ☐ = ☐

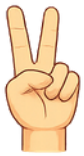
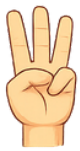

☐ + ☐ = ☐

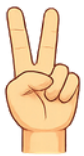
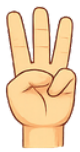

☐ + ☐ = ☐